Rosner

Mathe gut erklärt
Abitur 2023

Baden-Württemberg
Basisfach Mathematik
Allgemeinbildende Gymnasien

9. Auflage

Freiburger Verlag

Inhaltsverzeichnis

I. Grundlagen Analysis . . . 8
1 Funktionen (Mindmap) . . . 8
1.1 Ganzrationale Funktionen (Polynome) . . . 8
1.2 Der Nullstellenansatz und die Vielfachheit von Nullstellen . . . 10
1.3 Exponentialfunktionen . . . 12
1.4 Trigonometrische Funktionen . . . 14
1.5 Übersicht: Spiegeln, Strecken und Verschieben . . . 16
1.6 Symmetrie zur y-Achse bzw. zum Ursprung . . . 18
1.7 Umgang mit Funktionen: Rechenansätze . . . 19
2 Gleichungen (Mindmap) . . . 20
2.1 Gleichungstypen: Übersicht . . . 22
2.2 Gleichungstypen: Konkretes Lösungsvorgehen . . . 24
2.3 Goldene Regeln zum Lösen von Gleichungen . . . 30
2.4 Lineare Gleichungssysteme . . . 32
2.5 Ungleichungen . . . 34
3 Differenzialrechnung (Mindmap) . . . 36
3.1 Ableitungsregeln . . . 38
3.2 Tangente und Normale . . . 41
3.3 Monotonie . . . 44
3.4 Krümmung . . . 45
3.5 Extrempunkte (Hoch- und Tiefpunkte) . . . 46
3.6 Wendepunkte . . . 47
3.7 Sattelpunkte . . . 48
3.8 Zusammenhang zwischen den Schaubildern von Funktion und Ableitung . . . 52
3.9 Ermittlung von Funktionsgleichungen . . . 54
3.10 Extremwertaufgaben . . . 56
3.11 Wachstum und Zerfall . . . 58
4 Integralrechnung (Mindmap) . . . 61
4.1 Integrationsregeln („Aufleitungsregeln“) . . . 62
4.2 Flächeninhaltsberechnung zwischen Schaubild und x-Achse . . . 66
4.3 Flächeninhaltsberechnung zwischen zwei Schaubildern . . . 68
4.4 Zusatz: Wichtiges für Anwendungsorientierte Aufgaben . . . 72

II. Grundlagen Vektorgeometrie (Mindmap) . . . 76
1 Vorwissen . . . 78
1.1 Punkte (im $\mathbb{R}^3$) . . . 78
1.2 Vektoren (im $\mathbb{R}^3$) . . . 78

1.3 Rechnen mit Vektoren (Addition, Subtraktion, Betrag, Skalare Multiplikation, Linearkombination, Lineare Abhängigkeit und Unabhängigkeit, Skalarprodukt, Vektorprodukt) . . . 79
2 Geraden . . . 82
2.1 Geradengleichungen in Parameterform . . . 82
2.2 Gegenseitige Lage von Geraden . . . 84
3 Ebenen . . . 86
3.1 Ebenengleichungen in Parameterform . . . 86
3.2 Ebenengleichungen in Koordinatenform . . . 88
3.3 Spurpunkte, Spurgeraden und die Lage im Koordinatensystem . . . 90
3.4 In welcher Situation ist welche Ebenenform zu empfehlen? . . . 91
3.5 Umwandlungen der Ebenenformen . . . 92
4 Gegenseitige Lage . . . 94
4.1 Ebene-Gerade . . . 94
4.2 Ebene-Ebene . . . 96
5 Schnittwinkel . . . 99
6 Abstandsberechnungen . . . 100
7 Spiegelungen . . . 106

III. Grundlagen Stochastik (Mindmap) . . . 108
1 Baumdiagramm, Pfadregeln und Erwartungswert . . . 110
1.1 Einführung . . . 110
1.2 Aufgabentypen . . . 113
1.3 Zufallsgröße, Erwartungswert und Standardabweichung . . . 116
2 Bedingte Wahrscheinlichkeit, Unabhängigkeit, Vierfeldertafel . . . 120
2.1 Bedingte Wahrscheinlichkeit . . . 120
2.2 Unabhängigkeit . . . 122
2.3 Vierfeldertafel . . . 123
2.4 Zusammenhänge und Vernetzung . . . 124
3 Binomialverteilung . . . 130
3.1 Bernoulliformel . . . 130
2.2 Binomialverteilung und kumulierte Binomialverteilung . . . 132
3.3 Aufgabentypen . . . 134
3.4 Erwartungswert und Standardabweichung . . . 139
4 Normalverteilung . . . 140
4.1 Unterschied zur Binomialverteilung . . . 140
4.2 Normalverteilung und Gaußsche Glockenkurve . . . 140
4.3 Aufgabentypen . . . 142

Vorwort

Liebe Schülerinnen und Schüler,

dieses Buch und die Videos sollen Sie dabei unterstützen,

- sich in den letzten beiden Schuljahren optimal auf Klausuren und auf das **mündliche Abitur** in Mathematik vorzubereiten.
- sich alle Lehrplaninhalte anhand verständlicher und übersichtlicher Stoffzusammenfassungen anzueignen.
- durch Erfolge neue Motivation für das Fach Mathematik zu bekommen.

Liebe Fachkolleginnen und Fachkollegen,

dieses Buch und die Videos sollen Sie dabei unterstützen,

- die zeitintensive Stoffwiederholung, Klausur- und Abiturvorbereitung teilweise aus dem Unterricht auslagern zu können.
- auf diese Weise mehr Zeit für verständnisorientierten Unterricht zu gewinnen.
- sicherzustellen, dass Ihre Schülerinnen und Schüler über ausreichendes Basiswissen verfügen.

NEU

Über **60 Videos** des Autors, in welchen alle Stoffzusammenfassungen nochmals erklärt werden. Zugriff über Kurzadresse oder QR-Code aus dem Buch.

Mindmaps zu Beginn des jeweiligen Kapitels.

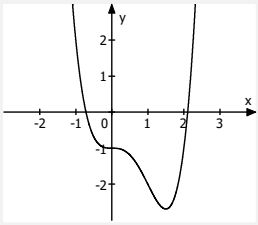

Ganzrationale Funktion

$f(x) = x^4 - 2x^3 - 1$

(S. 8)

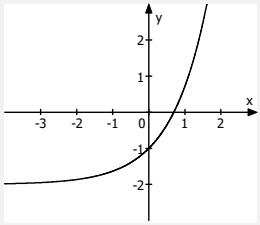

Exponentialfunktion

$f(x) = e^x - 2$

(S. 12)

Funktionstypen

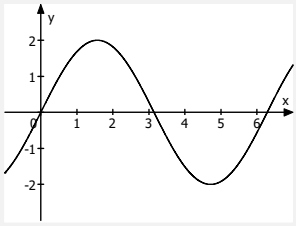

Trignonometrische Funktion

$f(x) = 2 \cdot \sin(x)$

(S. 14)

Analysis
Funktionen

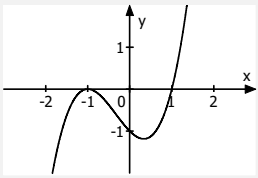

Nullstellenansatz

$f(x) = (x+1)^2 \cdot (x-1)$

(S. 10)

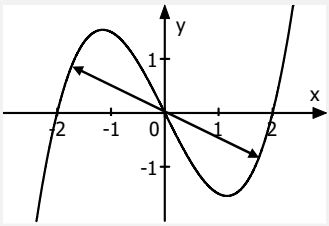

Symmetrie

…zur y-Achse

…zum Ursprung

(S.18)

Spiegeln, Strecken und Verschieben

(S.16)

1. Funktionen

1.1 Ganzrationale Funktionen (Polynome)

1. Grades (Geraden)	2. Grades (Parabeln)
Hauptform : $\boldsymbol{y = mx + b}$ Vorgehen zum Einzeichnen: $y = \frac{hoch\,/\,runter}{rechts} \cdot x + \begin{matrix} y\text{-}Achsen\text{-} \\ abschnitt \end{matrix}$ Steigung aus 2 Punkten: $m = \frac{y_2 - y_1}{x_2 - x_1}$ Steigungswinkel aus Steigung bestimmen: $m = \tan(\alpha)$ Parallele Geraden: $m_1 = m_2$ (gleiche Steigung) Senkrechte (orthogonale) Geraden: Steigungen sind negative Kehrwerte voneinander: $m_2 = -\frac{1}{m_1}$ bzw. $m_1 \cdot m_2 = -1$ 1. Winkelhalbierende: $y = x \quad (m = 1)$ 2. Winkelhalbierende: $y = -x \quad (m = -1)$	**Allg.:** $\boldsymbol{f(x) = ax^2 + bx + c}$ Scheitelpunkt-Ansatz: $f(x) = a \cdot (x - x_s)^2 + y_s$ mit $S(x_s \mid y_s)$ $a > 0$: nach oben geöffnet bzw. Verlauf von II nach I $a < 0$: nach unten geöffnet bzw. Verlauf von III nach IV Schnittpunkt mit y-Achse: $S_y(0 \mid c)$ Bei Symmetrie zur y-Achse: $f(x) = ax^2 + c$ (nur gerade Hochzahlen)
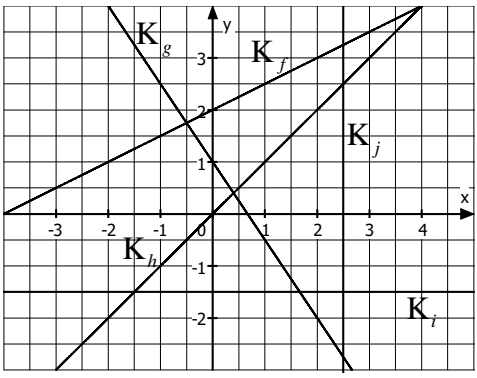 K_f: $y = \frac{1}{2}x + 2$ $\quad K_g$: $y = -\frac{3}{2}x + 1$ K_h: $y = x$ (1. Winkelhalbierende) K_i: $y = -1{,}5$ $\quad K_j$: $x = 2{,}5$	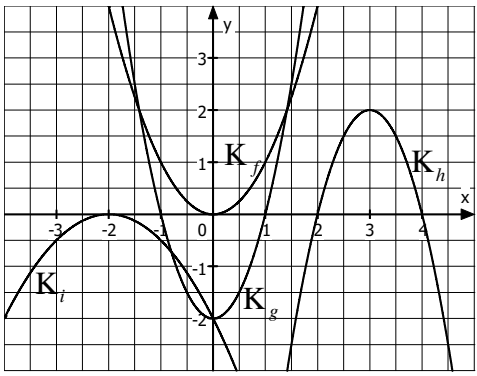 K_f: $f(x) = x^2$ $\quad K_g$: $g(x) = 2x^2 - 2$ K_h: $h(x) = -2(x-3)^2 + 2$ K_i: $i(x) = -0{,}5x^2 - 2x - 2$

http://frv.tv/5s

3. Grades	**4. Grades**
Allg.: $\boldsymbol{f(x) = ax^3 + bx^2 + cx + d}$	**Allg.:** $\boldsymbol{f(x) = ax^4 + bx^3 + cx^2 + dx + e}$
$a > 0$: Verlauf von III nach I	$a > 0$: Verlauf von II nach I
$a < 0$: Verlauf von II nach IV	$a < 0$: Verlauf von III nach IV
Schnittpunkt mit y-Achse: $S_y(0 \mid d)$	Schnittpunkt mit y-Achse: $S_y(0 \mid e)$
Ansatz bei Symmetrie zum Ursprung: $f(x) = ax^3 + cx$ (nur ungerade Hochzahlen)	Ansatz bei Symmetrie zur y-Achse: $f(x) = ax^4 + cx^2 + e$ (nur gerade Hochzahlen)
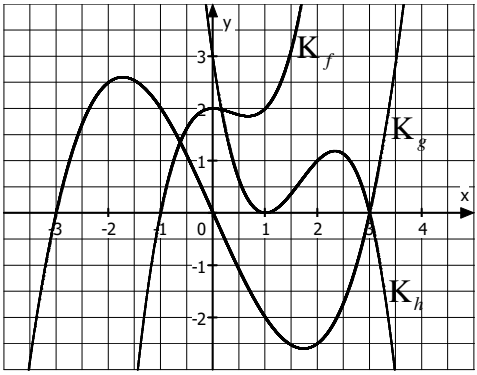	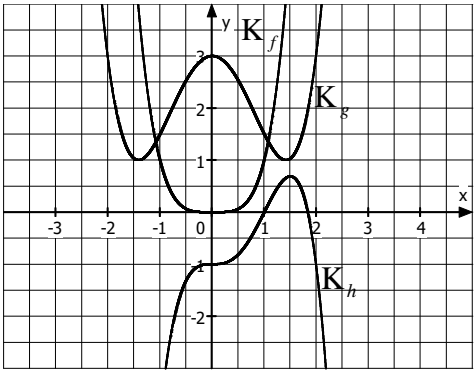
K_f: $f(x) = x^3 - x^2 + 2$	K_f: $f(x) = x^4$
K_g: $g(x) = \frac{1}{4}x^3 - \frac{9}{4}x$	K_g: $g(x) = 0{,}5x^4 - 2x^2 + 3$
K_h: $h(x) = -x^3 + 5x^2 - 7x + 3$	K_h: $h(x) = -x^4 + 2x^3 - 1$

Tipp (für alle ganzrationalen Funktionen)
$\boldsymbol{a > 0}$: Verlauf von ... nach **I** („endet **oben**“)
$\boldsymbol{a < 0}$: Verlauf von ... nach **IV** („endet **unten**“)

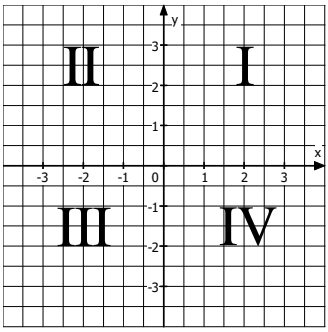

Die Quadranten

1.2 Der Nullstellenansatz und die Vielfachheit von Nullstellen

Beispiele

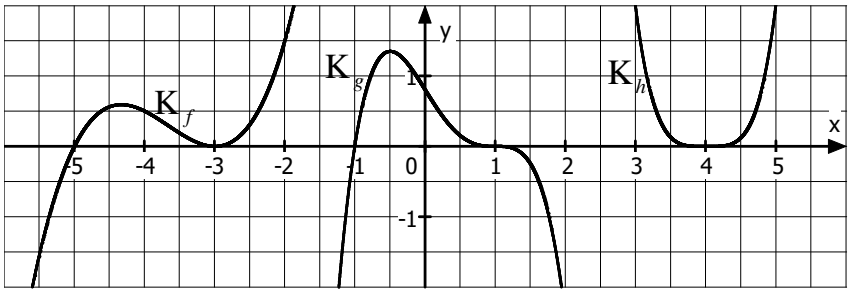

K_f: $f(x) = 0{,}5 \cdot (x+5) \cdot (x+3)^2$ K_g: $g(x) = -0{,}8 \cdot (x+1) \cdot (x-1)^3$ K_h: $h(x) = 2 \cdot (x-4)^4$

Aufbau des Nullstellenansatzes (am Beispiel)

$$g(x) = -0{,}8 \cdot (x+1) \cdot (x-1)^3$$

Verlauf von III nach IV	$x_0 = -1$ ist einfache Nullstelle	$x_{1/2/3} = +1$ ist dreifache Nullstelle

Übersicht (für ganzrationale Funktionen)

Vielfachheit Nullstelle	Faktor im Nullstellenansatz	Skizze	Beschreibung
Einfache Nullstelle: x_0	$f(x) = \ldots \cdot (x - x_0) \cdot \ldots$	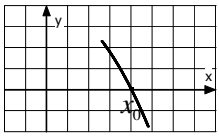	Schaubild **schneidet** x-Achse (mit Vorzeichenwechsel VZW)
Doppelte Nullstelle: x_0	$f(x) = \ldots \cdot (x - x_0)^2 \cdot \ldots$	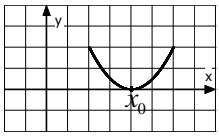	Schaubild **berührt** x-Achse (ohne VZW)
Dreifache Nullstelle: x_0	$f(x) = \ldots \cdot (x - x_0)^3 \cdot \ldots$	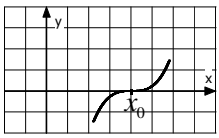	Schaubild **schneidet** und **berührt** x-Achse (mit VZW)
Vierfache Nullstelle: x_0	$f(x) = \ldots \cdot (x - x_0)^4 \cdot \ldots$	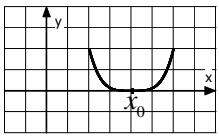	Schaubild **berührt** x-Achse (ohne VZW) („breiter“ geformt als doppelte Nullstelle)

http://frv.tv/5t

Beispiel

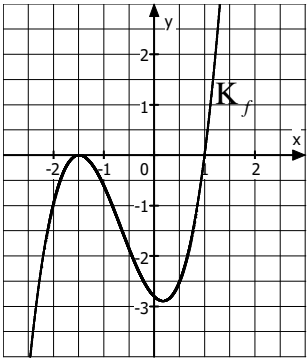

Gesucht ist der Funktionsterm zum nebenstehenden Schaubild.

Lösung
Da die Nullstellen $\left(x_{1/2} = -1{,}5;\ \ x_3 = 1\right)$ des Schaubildes ablesbar sind, kann der Nullstellenansatz der Funktion weitgehend aufgestellt werden:
$f(x) = a \cdot (x+1{,}5)^2 \cdot (x-1)$
Dann werden die Koordinaten eines weiteren Punktes, der kein Schnittpunkt mit der x-Achse ist, eingesetzt:

P(0,5 | −2,5):

$$\begin{aligned} f(x) &= a \cdot (x+1{,}5)^2 \cdot (x-1) \\ -2{,}5 &= a \cdot (0{,}5+1{,}5)^2 \cdot (0{,}5-1) \\ -2{,}5 &= -2a \\ \frac{5}{4} &= a \end{aligned}$$

$$\Rightarrow f(x) = \frac{5}{4} \cdot (x+1{,}5)^2 \cdot (x-1)$$

1.3 Exponentialfunktionen

1.

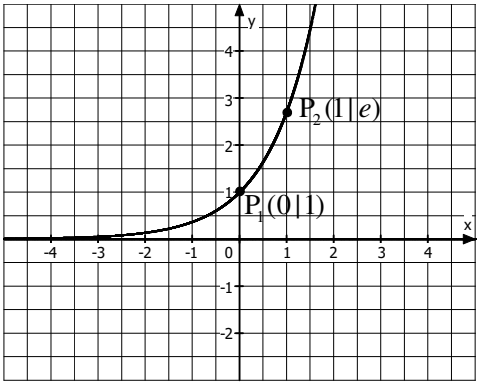

Verlauf : $f(x) = e^x$

2.

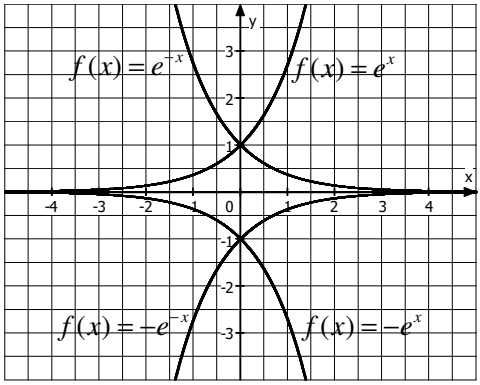

Spiegelungen

3. Koeffizienten in : $f(x) = a \cdot e^{b\cdot(x-c)} + d$

a - **Streckung / Stauchung in y-Richtung**	$a > 1$:	„steiler“
	$0 < a < 1$:	„flacher“
	($a < 0$:	an der x-Achse gespiegelt)
b - **ansteigendes oder fallendes Schaubild**	$b > 0$:	ansteigendes Schaubild
	$b < 0$:	fallendes Schaubild
		(bzw. an der y-Achse gespiegelt)
c - **Verschiebung in x-Richtung**	$c > 0$:	nach rechts
	$c < 0$:	nach links
d - **Verschiebung in y-Richtung**	$d > 0$:	nach oben
($y = d$ ist Asymptote)	$d < 0$:	nach unten

Vorsicht beim Koeffizienten c

Das Schaubild zu $f(x) = e^{x-3}$ wurde um 3 Einheiten nach *rechts* verschoben!
Der Koeffizient c hat hier den Wert $+3$, das Minuszeichen kommt vom allgemeinen Ansatz der Funktion.

Entsprechend $f(x) = e^{x+2}$: Verschiebung um 2 nach *links*!

4. Asymptoten (Näherungsgeraden)

Beispielfunktion	Asymptote	Schaubilder
$f(x)=e^{x}$	$y=0$ ($x-$Achse) für $x\to-\infty$	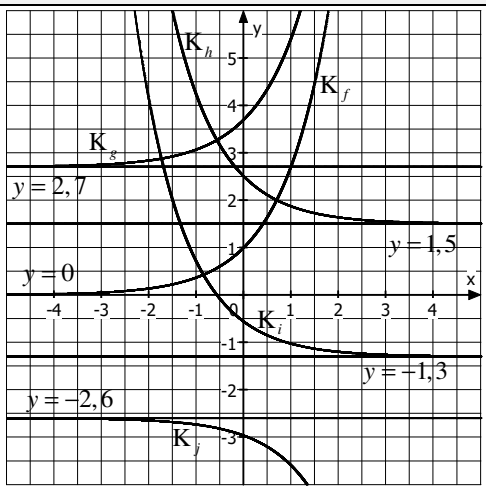
$g(x)=e^{x}+2,7$	$y=2,7$ für $x\to-\infty$	
$h(x)=e^{-x}+1,5$	$y=1,5$ für $x\to+\infty$	
$i(x)=2e^{-x-1}-1,3$	$y=-1,3$ für $x\to+\infty$	
$j(x)=-e^{x-1}-2,6$	$y=-2,6$ für $x\to-\infty$	

Regeln :

1. Asymptotengleichung : y =„Exponentialgleichung ohne $e^{\text{“}-x\text{“}}$

2. Annäherungsrichtung : Bei $e^{\text{“}+x\text{“}}$ für $x\to-\infty$ bzw. **bei $e^{\text{“}-x\text{“}}$ für $x\to+\infty$**

5. Anwendungen

Wachstum mit $f(x)=e^{\text{“}+x\text{“}}$

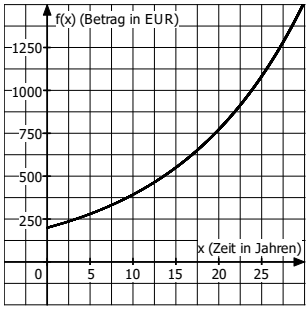

Beispiel: Angelegter Geldbetrag vermehrt sich

Zerfall mit $f(x)=e^{\text{“}-x\text{“}}$

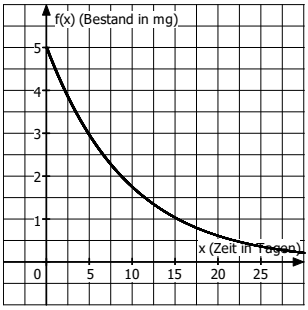

Beispiel: Chemischer Stoff zerfällt

1.4 Trigonometrische Funktionen

1. Verlauf

$f(x) = \sin(x)$

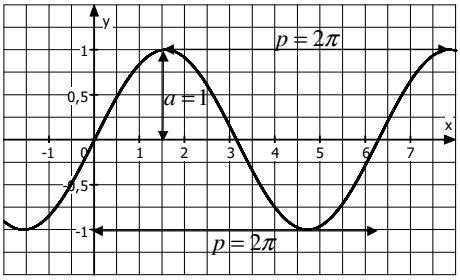

$f(x) = \cos(x)$

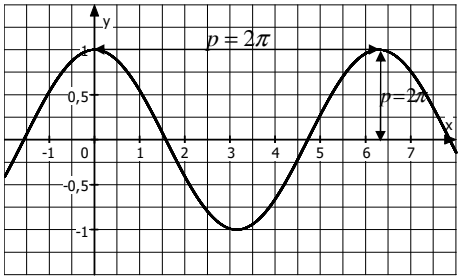

2. Koeffizienten: $f(x) = a \cdot \sin\big(b \cdot (x - c)\big) + d$ und $f(x) = a \cdot \cos\big(b \cdot (x - c)\big) + d$

a **- Amplitude**
($|a|$, also „Zahl a ohne Vorzeichen“, gibt max. Abstand zur „Mittellinie“ an)
(Streckung in y-Richtung)

$\left(a < 0: \text{ an der } x\text{-Achse gespiegelt}\right)$ $\left(a = \dfrac{y_{\max} - y_{\min}}{2}\right)$

b **- entscheidet Periodenlänge**
(„Dauer eines Durchlaufes“)
$\left(\text{Streckung in } x\text{-Richtung um } \dfrac{1}{b}\right)$

$b = \dfrac{2\pi}{p}$ $\left(p \text{ entspricht der Periodenlänge}\right)$

c **- Verschiebung in *x*-Richtung**

$c > 0$: nach rechts
$c < 0$: nach links

d **- Verschiebung in *y* - Richtung**
(„Höhe der Mittellinie“)

$d > 0$: nach oben
$d < 0$: nach unten

$\left(d = \dfrac{y_{\max} + y_{\min}}{2}\right)$

Vorsicht beim Koeffizienten *c*

Das Schaubild zu $f(x) = \sin(x - 3)$ wurde um 3 Einheiten nach *rechts* verschoben!
Der Koeffizient c hat den Wert $+3$, das Minuszeichen kommt vom allgemeinen Ansatz der Funktion.

Entsprechend $f(x) = \sin(x + 2)$: Verschiebung um 2 nach *links*!

http://frv.tv/1e

Beispiel 1

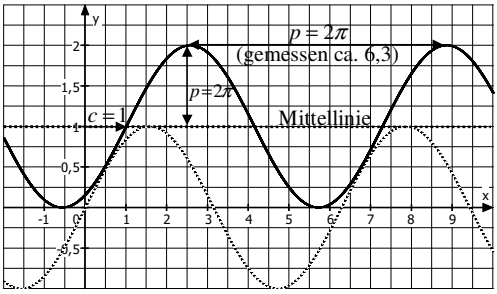

(Zusätzlich ist das Schaubild von $f(x) = \sin(x)$ gestrichelt eingezeichnet.)

$\Rightarrow f(x) = \sin(x-1)+1$

$\left(\text{Alternativ: } f(x) = \cos(x-2{,}57)+1\right)$

Mit $\boldsymbol{f(x) = a \cdot \sin\left(b \cdot (x-c)\right)+d}$ **:**

- $d = 1$ Mittellinie auf Höhe $+1$ $\left(\text{oder mit } \frac{2+0}{2} = \frac{2}{2} = 1\right)$
- $a = 1$ (max. Abstand von 1 zur Mittellinie) $\left(\text{oder mit } \frac{2-0}{2} = \frac{2}{2} = 1\right)$
- $c = 1$ Verschiebung um 1 nach rechts
- $b = \frac{2\pi}{p} = \frac{2\pi}{2\pi} = 1$

Beispiel 2

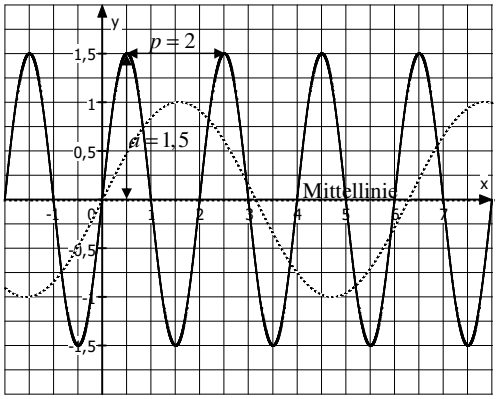

$\Rightarrow f(x) = 1{,}5 \cdot \sin(\pi \cdot x)$

$\left(\text{Alternativ: } f(x) = 1{,}5 \cdot \cos\left(\pi \cdot (x-0{,}5)\right)\right)$

Mit $\boldsymbol{f(x) = a \cdot \sin\left(b \cdot (x-c)\right)+d}$ **:**

- $d = 0$ Mittellinie auf Höhe 0 $\left(\text{oder mit } \frac{1{,}5+(-1{,}5)}{2} = \frac{0}{2} = 0\right)$
- $a = 1{,}5$ max. Abstand von 1,5 zur Mittellinie $\left(\text{oder mit } \frac{1{,}5-(-1{,}5)}{2} = \frac{3}{2}\right)$
- $c = 0$ keine Verschiebung bei sin
- $b = \frac{2\pi}{p} = \frac{2\pi}{2} = \pi$

3. Anwendungen

Periodische Vorgänge, also Vorgänge, die sich in gleichen Zeitabschnitten wiederholen, werden oft mit trigonometrischen Funktionen modelliert.

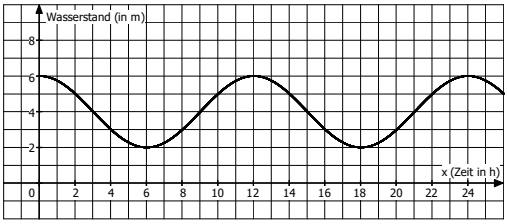

Beispiel: Wasserstand bei Ebbe und Flut

1.5 Übersicht: Spiegeln, Strecken und Verschieben $f(x) \quad \rightarrow$

	Spiegeln an ...		Strec -
	... x - Achse	... y - Achse	... y - Richtung
$f(x) = x^2$	$g(x) = -x^2$ 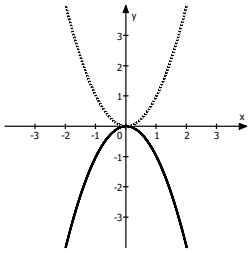	$g(x) = (-x)^2 = x^2$ 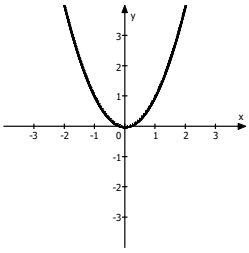	$g(x) = 2 \cdot x^2$ 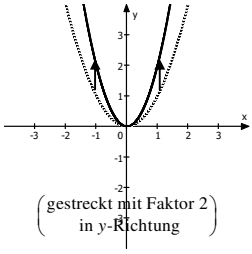 (gestreckt mit Faktor 2 in y-Richtung)
$f(x) = e^x$	$g(x) = -e^x$ 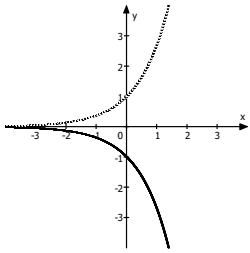	$g(x) = e^{-x}$ 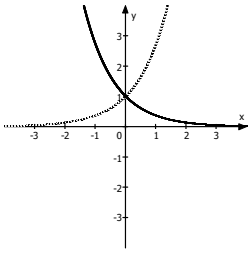	$g(x) = 0{,}5 \cdot e^x$ 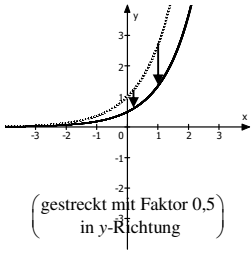 (gestreckt mit Faktor 0,5 in y-Richtung)
$f(x) = \sin(x)$	$g(x) = -\sin(x)$ 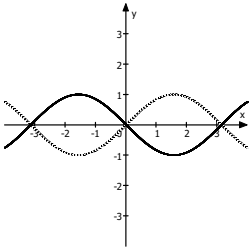	$g(x) = \sin(-x)$ 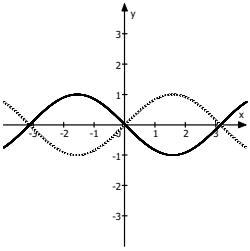	$g(x) = 2 \cdot \sin(x)$ 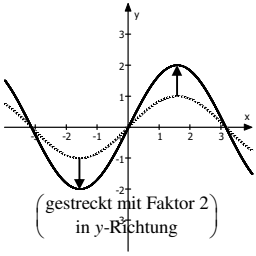 (gestreckt mit Faktor 2 in y-Richtung)
	$g(x) = -f(x)$ „$-$“ vor Funktionsterm	$g(x) = f(-x)$ „x“ durch „$-x$“ ersetzt	$g(x) = \boldsymbol{a} \cdot f(x)$ Streckung mit Faktor $\lvert \boldsymbol{a} \rvert$ in y-Richtung

http://frv.tv/1f

$\rightarrow \quad \boldsymbol{g(x) = a \cdot f\left(b \cdot (x - c)\right) + d}$

ken in ...	**Verschieben in ...**	
... x - Richtung	**... y - Richtung**	**... x - Richtung**
$g(x) = (2x)^2 = 4x^2$ 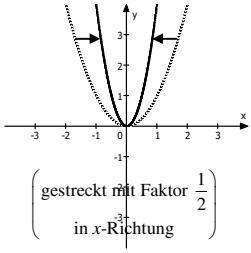 (gestreckt mit Faktor $\frac{1}{2}$ in x-Richtung)	$g(x) = x^2 - 2$ 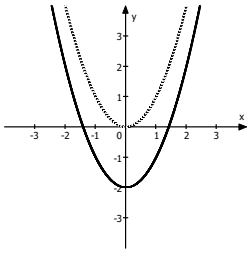	$g(x) = (x-2)^2$ 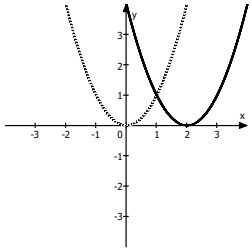
$g(x) = e^{0,5x}$ 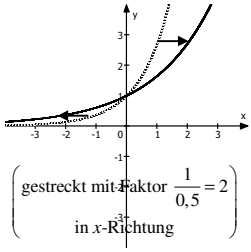 (gestreckt mit Faktor $\frac{1}{0,5} = 2$ in x-Richtung)	$g(x) = e^x + 2$ 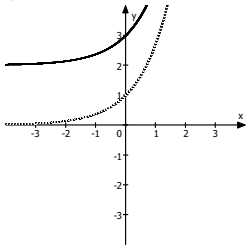	$g(x) = e^{x-2}$ 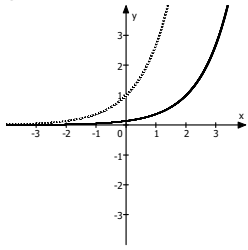
$g(x) = \sin(2x)$ 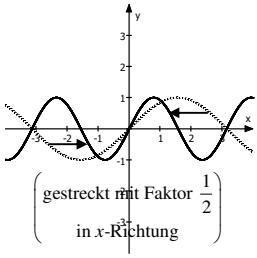 (gestreckt mit Faktor $\frac{1}{2}$ in x-Richtung)	$g(x) = \sin(x) + 2$ 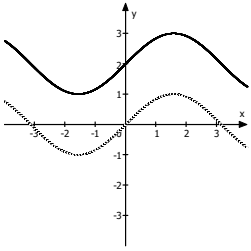	$g(x) = \sin(x+2)$ 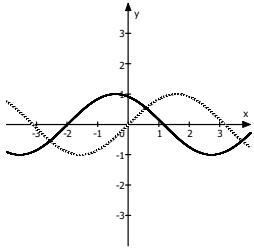
$g(x) = f(\boldsymbol{b} \cdot x)$ Streckung mit Faktor $\frac{\boldsymbol{1}}{\lvert \boldsymbol{b} \rvert}$ in x-Richtung	$g(x) = f(x) \pm \boldsymbol{d}$ z.B. $\ldots + 2$: Versch. nach oben $\ldots - 2$: Versch. nach unten	$g(x) = f(x \pm \boldsymbol{c})$ z.B. $(x-2)$: V. nach rechts $(x+2)$: V. nach links